Rallye maths CP

Problème 1 :

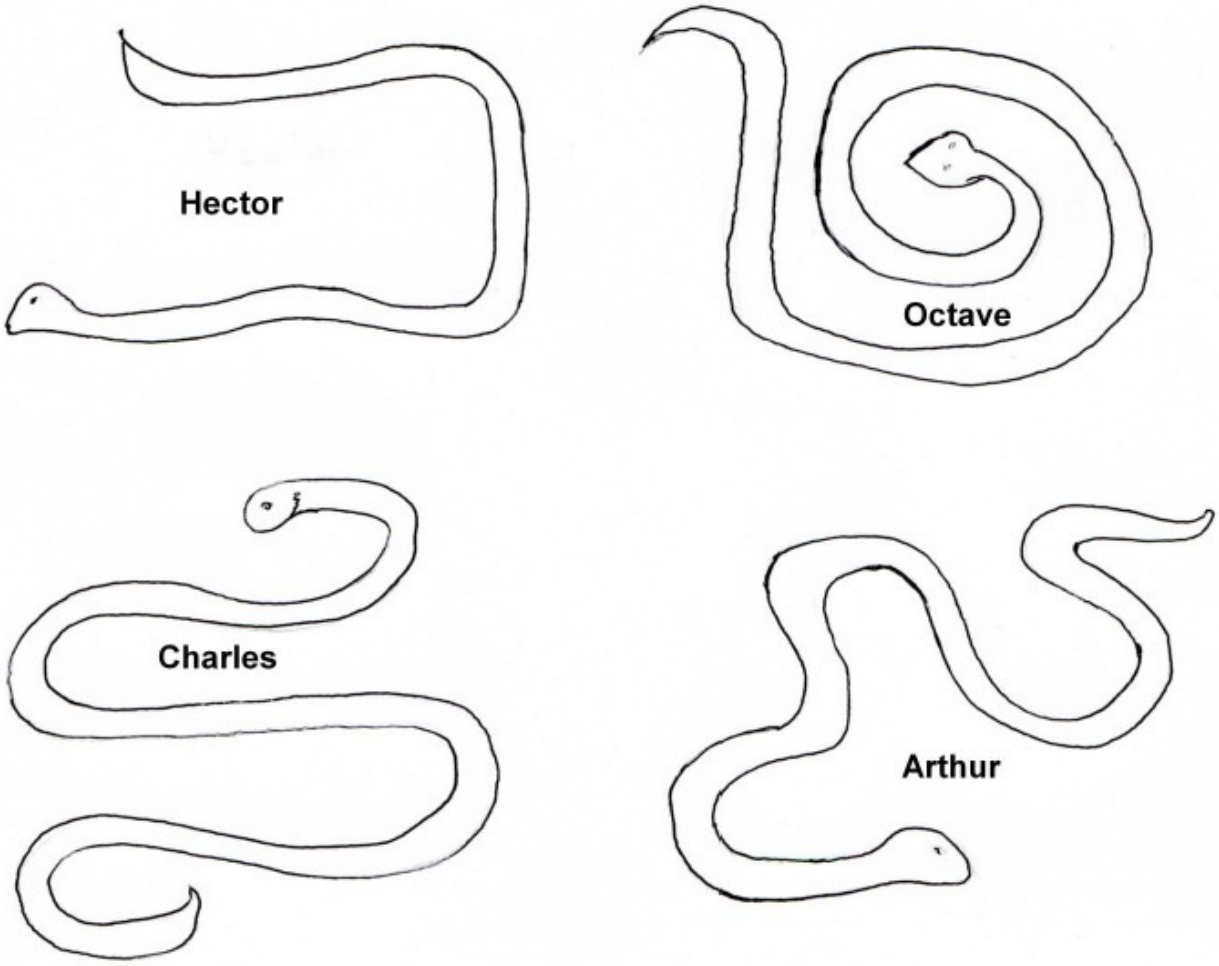

Le gardien du zoo doit mesurer ses quatre serpents.

Mettre à disposition du matériel permettant la mesure (ficelle, bande de papier, cure-pipe...)

Problème 2 :

On peut éventuellement mettre des cubes à disposition

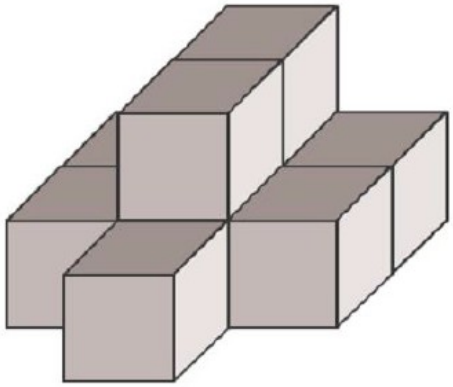

Combien de cubes faut-il pour construire cet assemblage ?

Réponse :

Problème 3 :

Pour pouvoir manipuler, construire les 5 étiquettes sur des chutes de papier.

vingt | soixante

quatre | dix | cent

En utilisant 3 étiquettes, trouve le plus petit nombre possible. Ecris-le en chiffre.

Réponse :

Problème 4 :

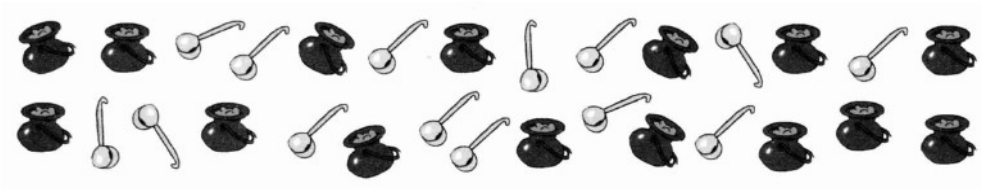

Que faut-il faire pour qu'il y ait autant de louches que de marmites ?

Réponse :

Problème 5

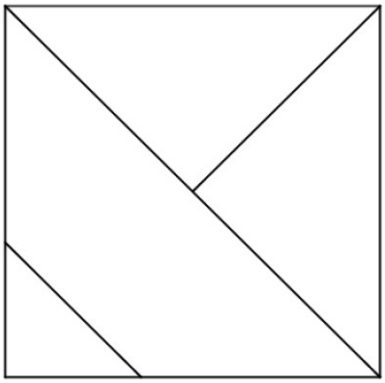

: Combien y a-t-il de triangles ?

Réponse :

Problème 6

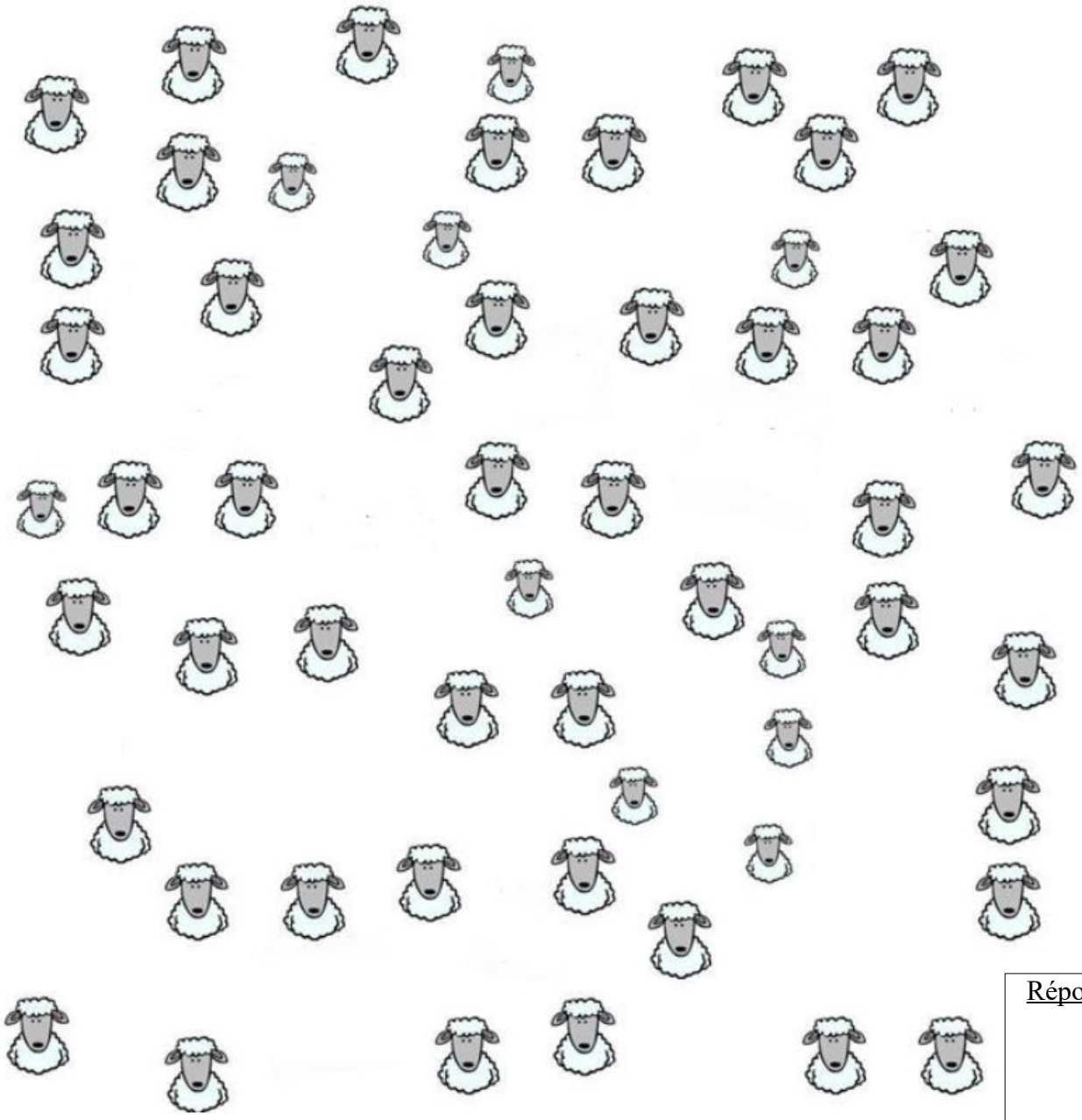

: Combien y a-t-il de moutons ?

Réponse :